Taller 2 Geometría Noveno

Resolver las actividades propuestas.

1. 1,2,3,4 se resuelven en el espacio cuadriculado al frente de cada ejercicio.

Encuentre el valor *x* del segmento dado en cada caso para que la proporción $\frac{AB}{DE} = \frac{BC}{EF}$, sea correcta.

1

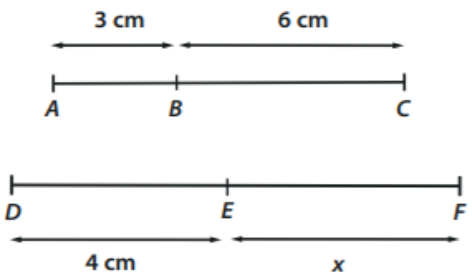

2

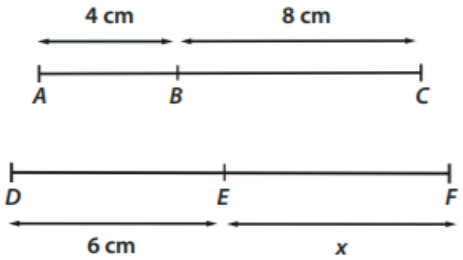

3

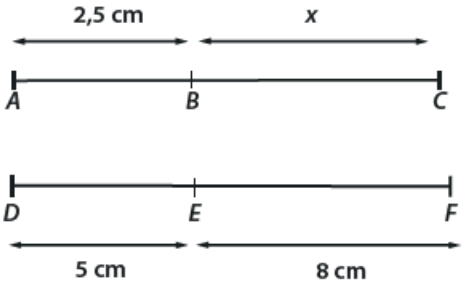

4

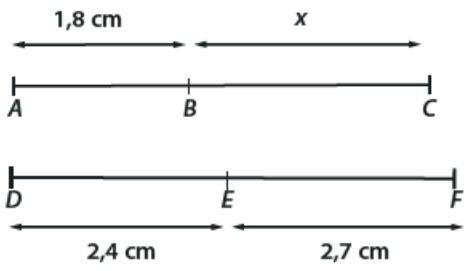

2.

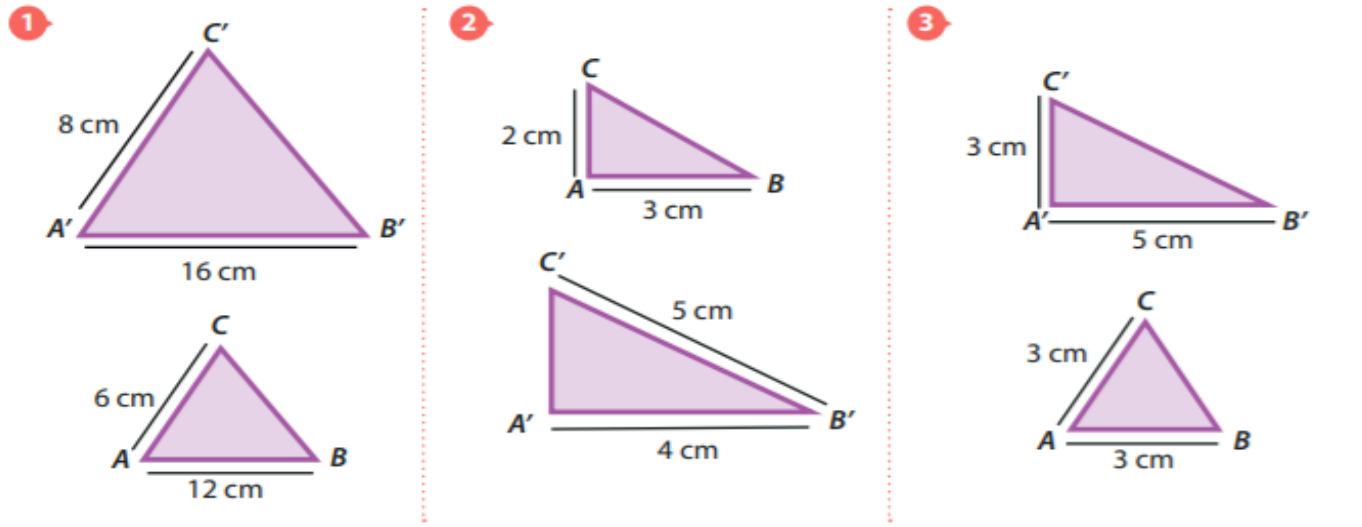

Resuelve los siguientes ejercicios

Compare las medidas de los segmentos correspondientes en cada pareja de triángulos y compruebe si los segmentos comparados son proporcionales.

3.

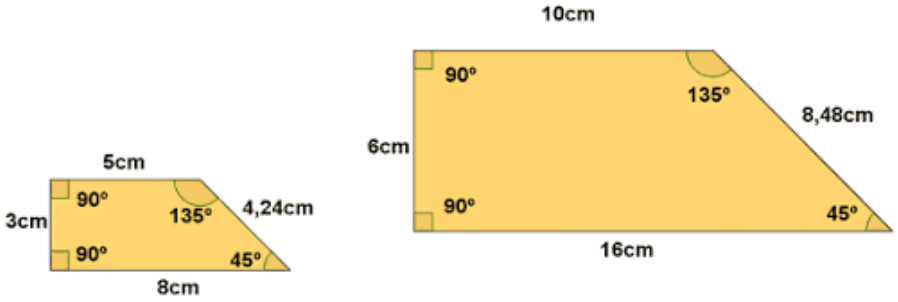

Comprobar si las figuras son semejantes…